Геометрични фигури
Тест по Математика: Вариант 1

Име:_____ Клас:____ Дата:_____

Задача 1. Начертай отсечка дълга 6 см и друга, която да е с 2 см по-къса от първата.

Задача 2.

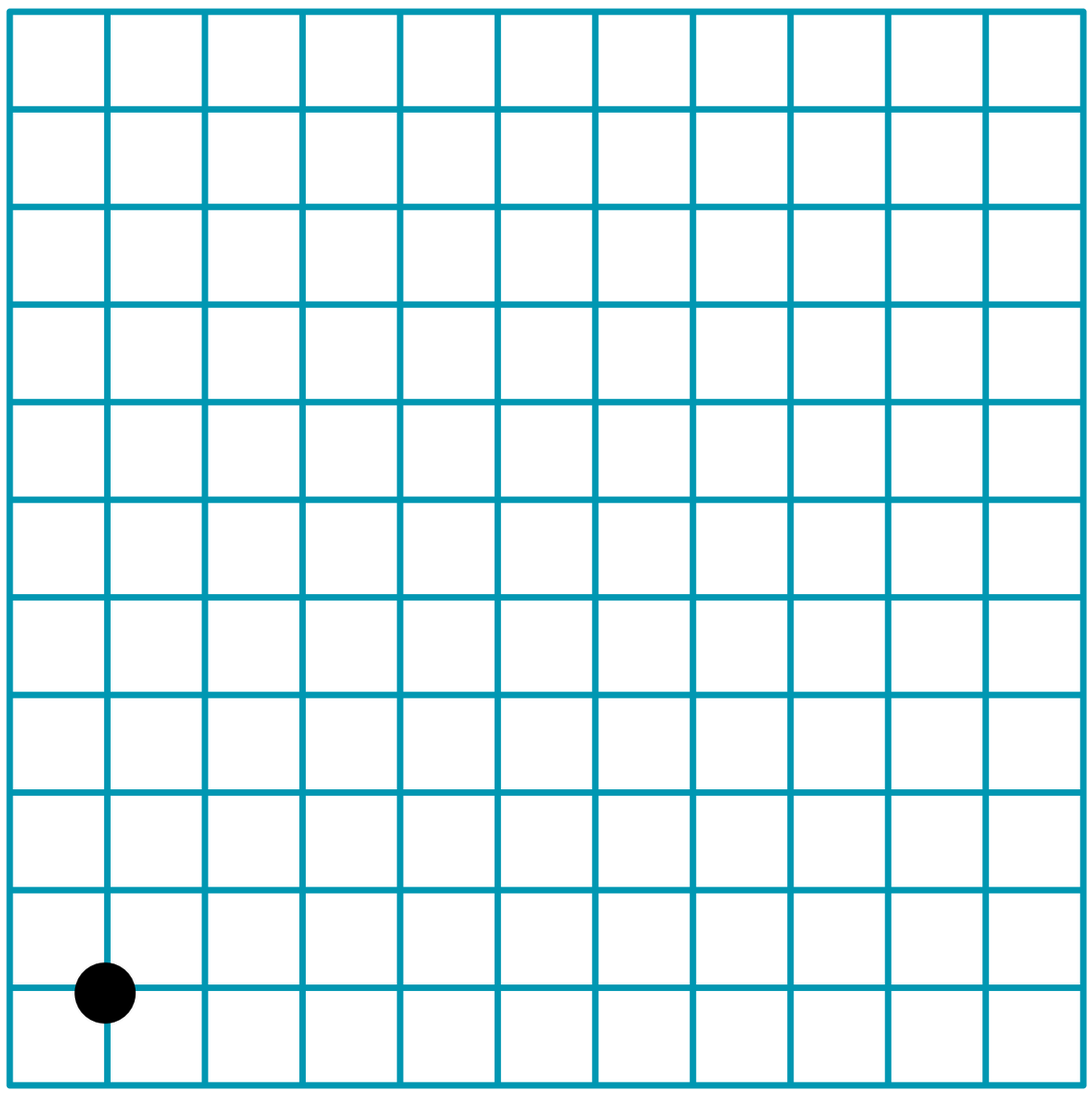

Начертай правоъгълник с дължина на страните 7 см и 4 см.

Задача 3.

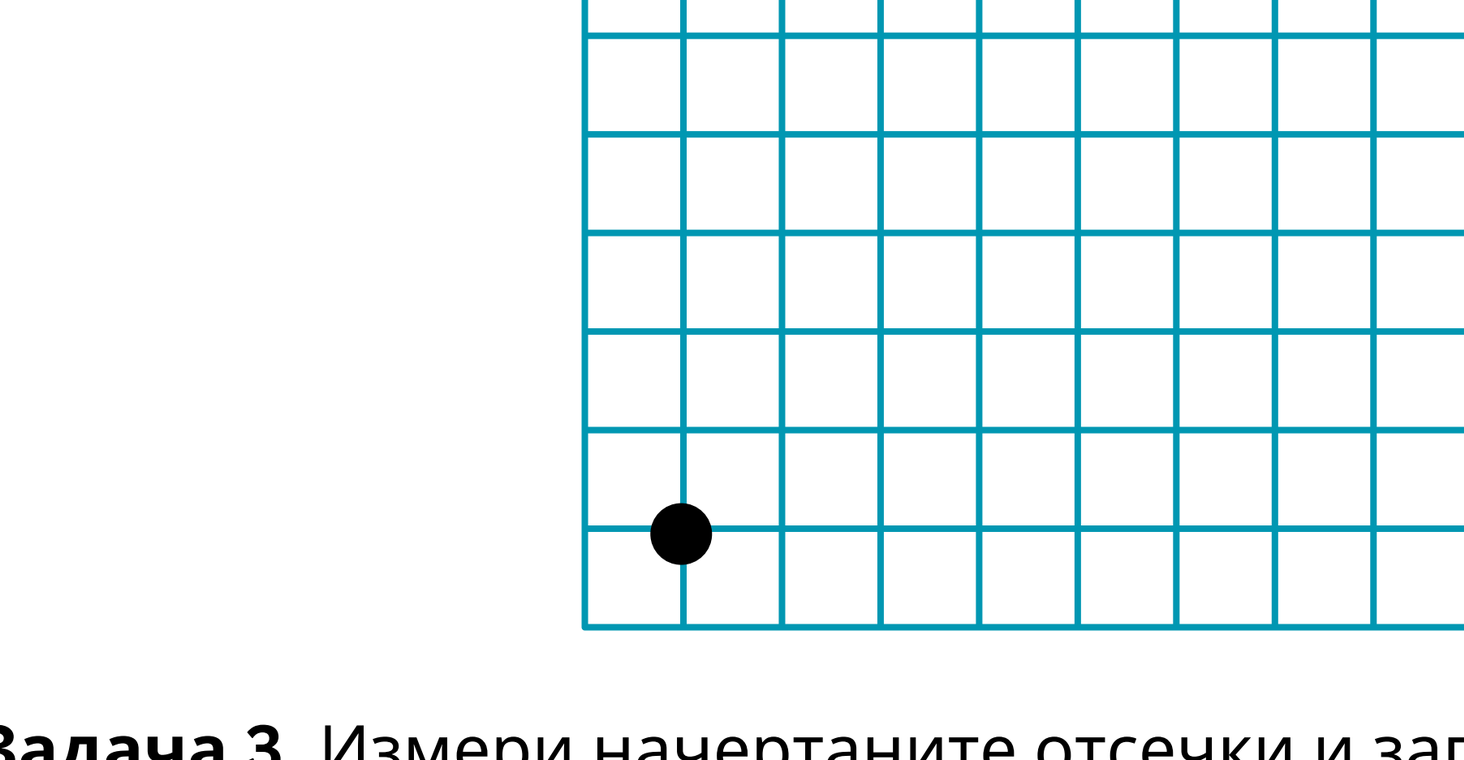

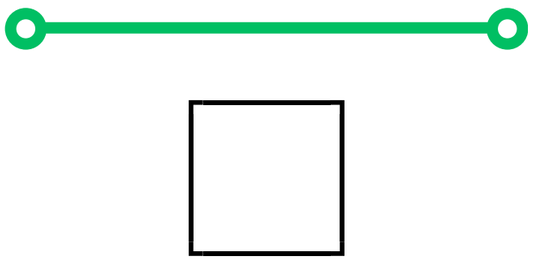

Измери начертаните отсечки и запиши дължините им.

Геометрични фигури
Тест по Математика: Вариант 1

Име:_____ Клас:_____ Дата:_____

Задача 4.

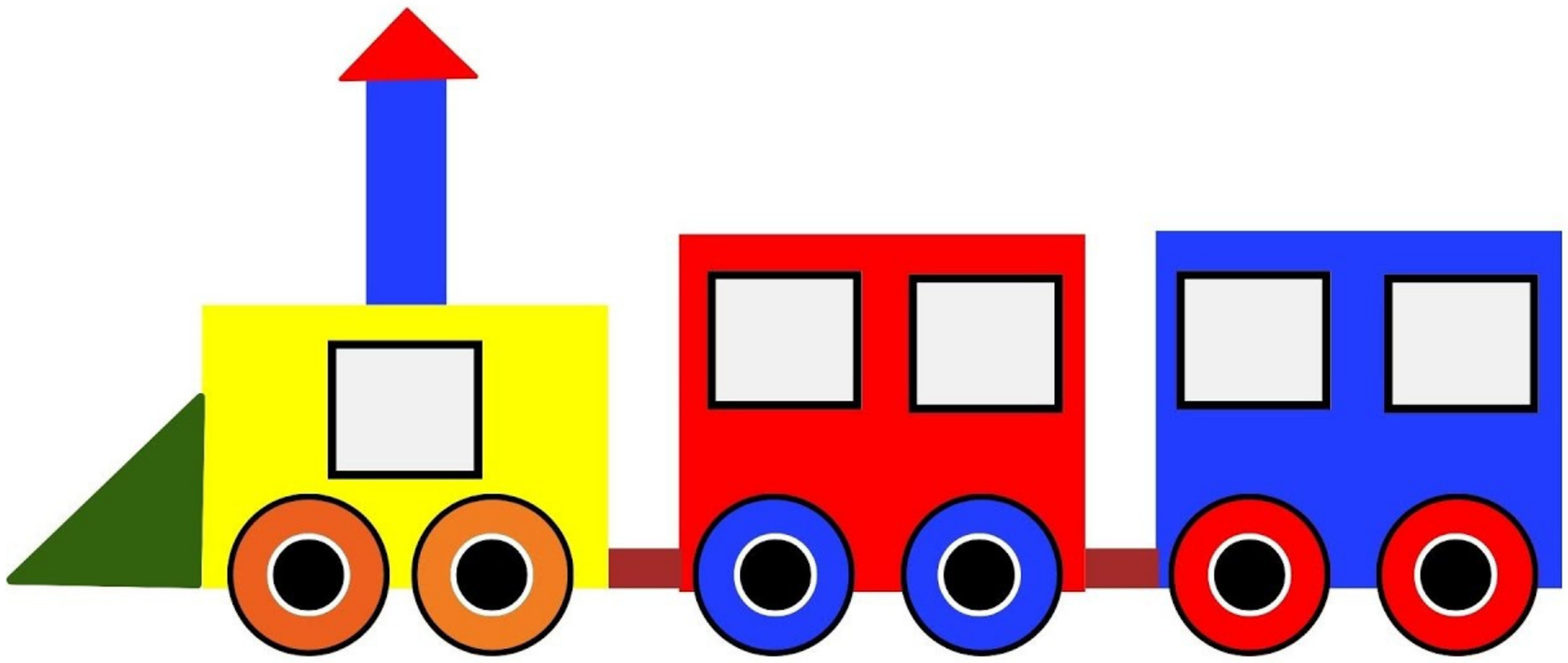

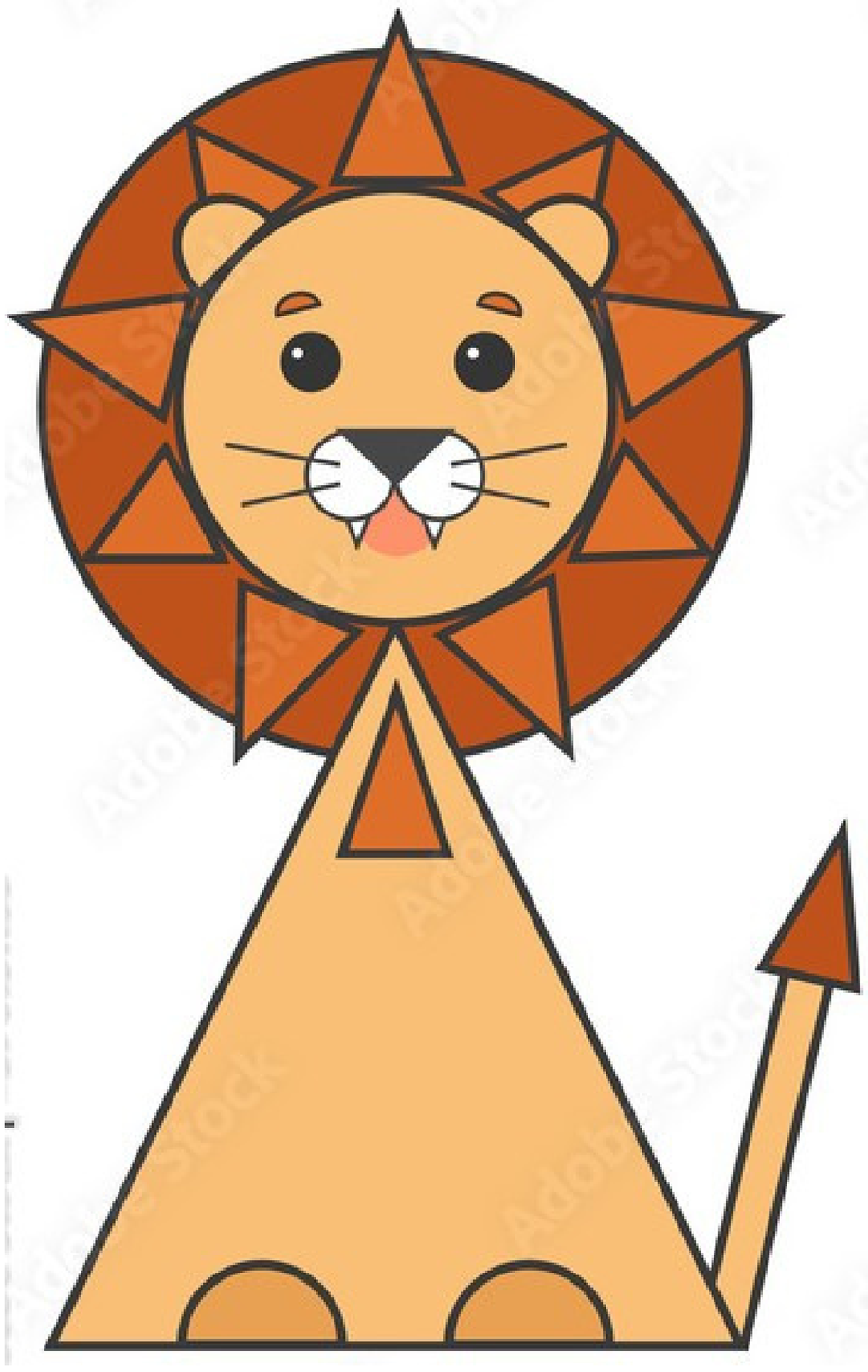

Кои фигури откриваш в картинките? Запиши техния брой.

Геометрични фигури
Тест по Математика: Вариант 2

Име:_____ Клас:_____ Дата:_____

Задача 1. Начертай отсечка дълга 8 см и друга, която да е с 2 см по-къса от първата.

Задача 2.

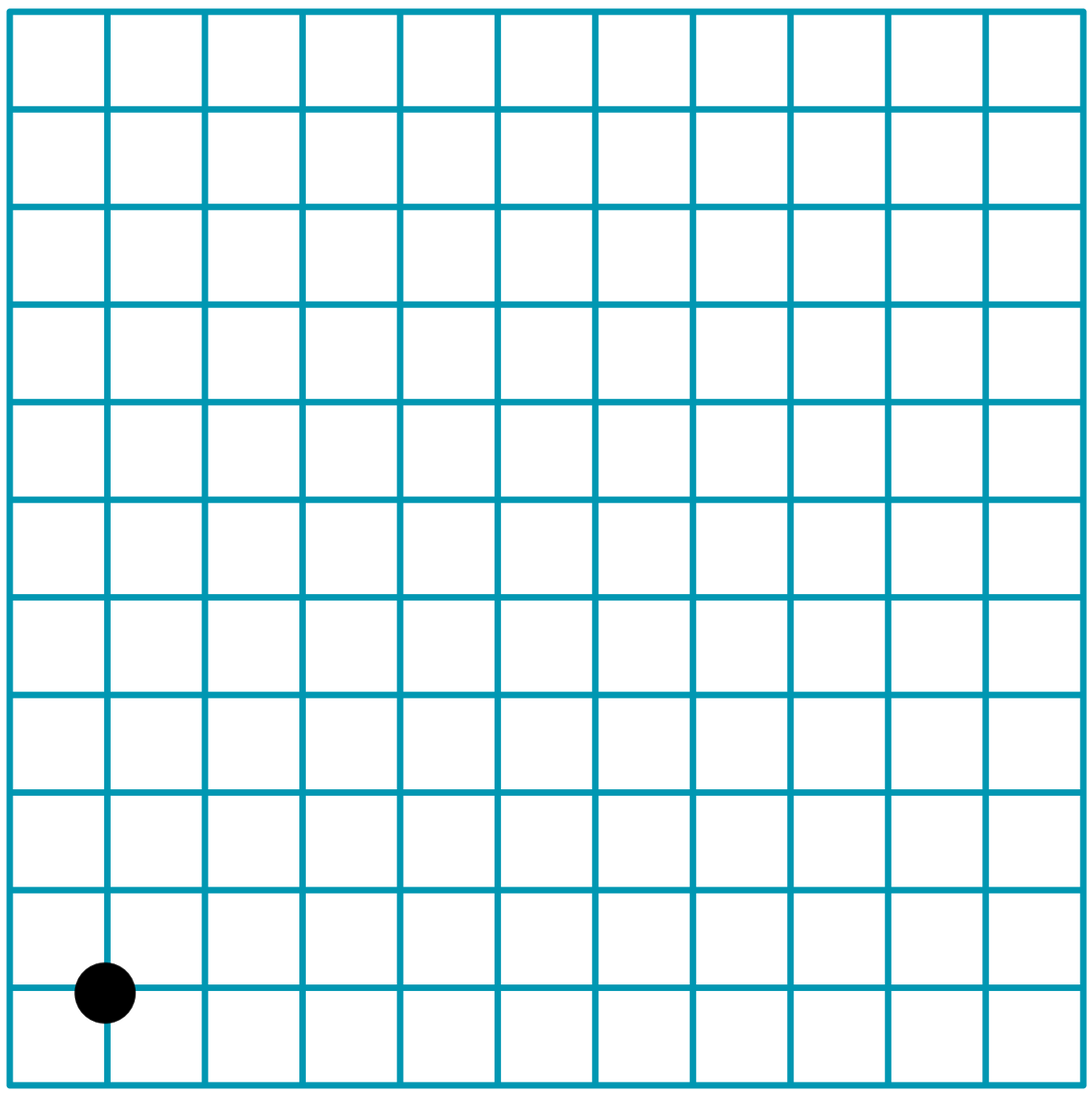

Начертай квадрат с дължина на страните 6 см.

Задача 3.

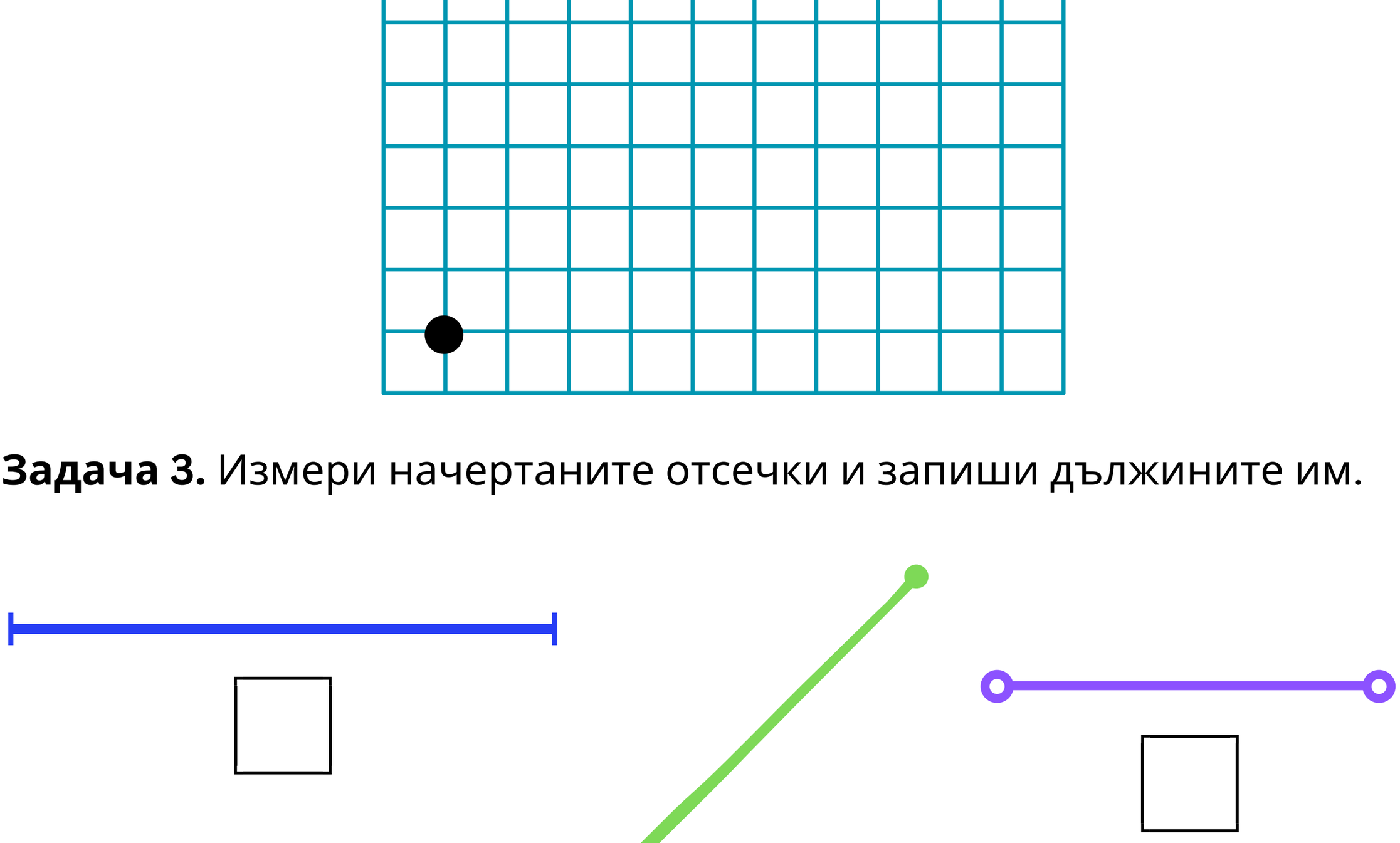

Измери начертаните отсечки и запиши дължините им.

Геометрични фигури
Тест по Математика: Вариант 2

Име:_____ Клас:_____ Дата:_____

Задача 4.

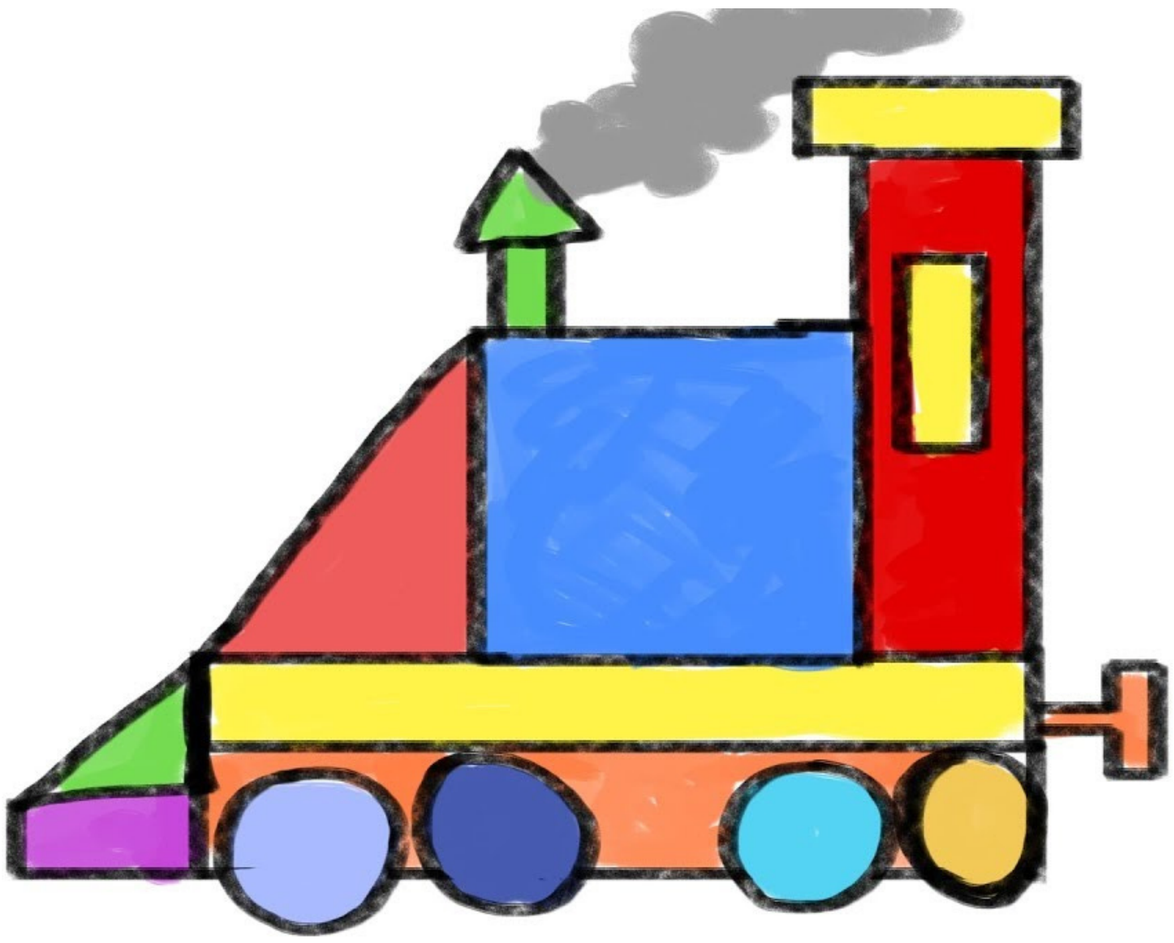

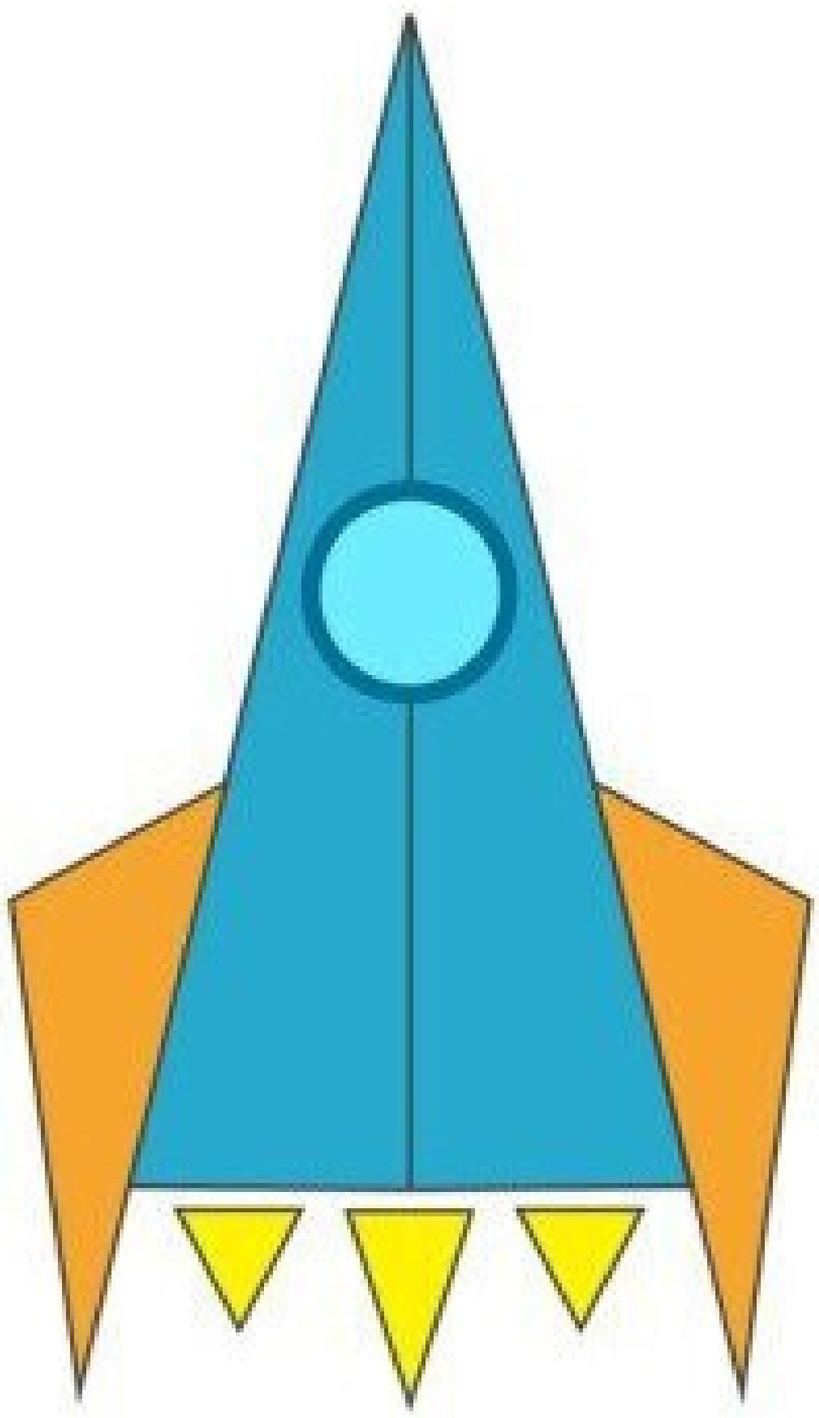

Кои фигури откриваш в картинките? Запиши техния брой.